月　　日　　曜日　天気：

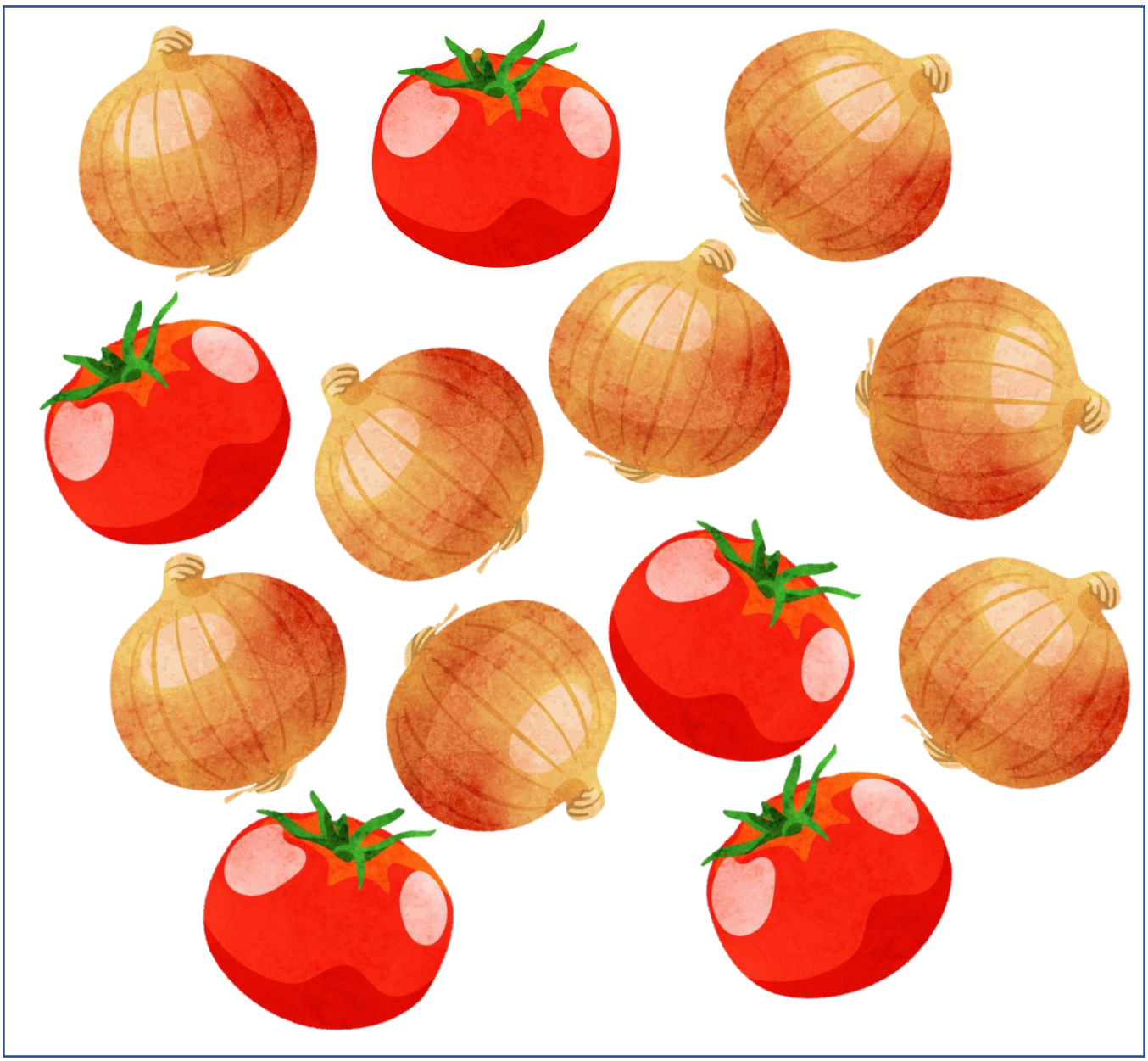

トマトとたまねぎがたくさんあります。それぞれいくつあるか数えましょう。

① 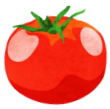 トマトは、いくつですか？

答え ：　　個

② 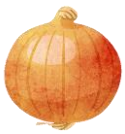 たまねぎは、いくつですか？

答え ：　　個

月　　日　　曜日　天気：

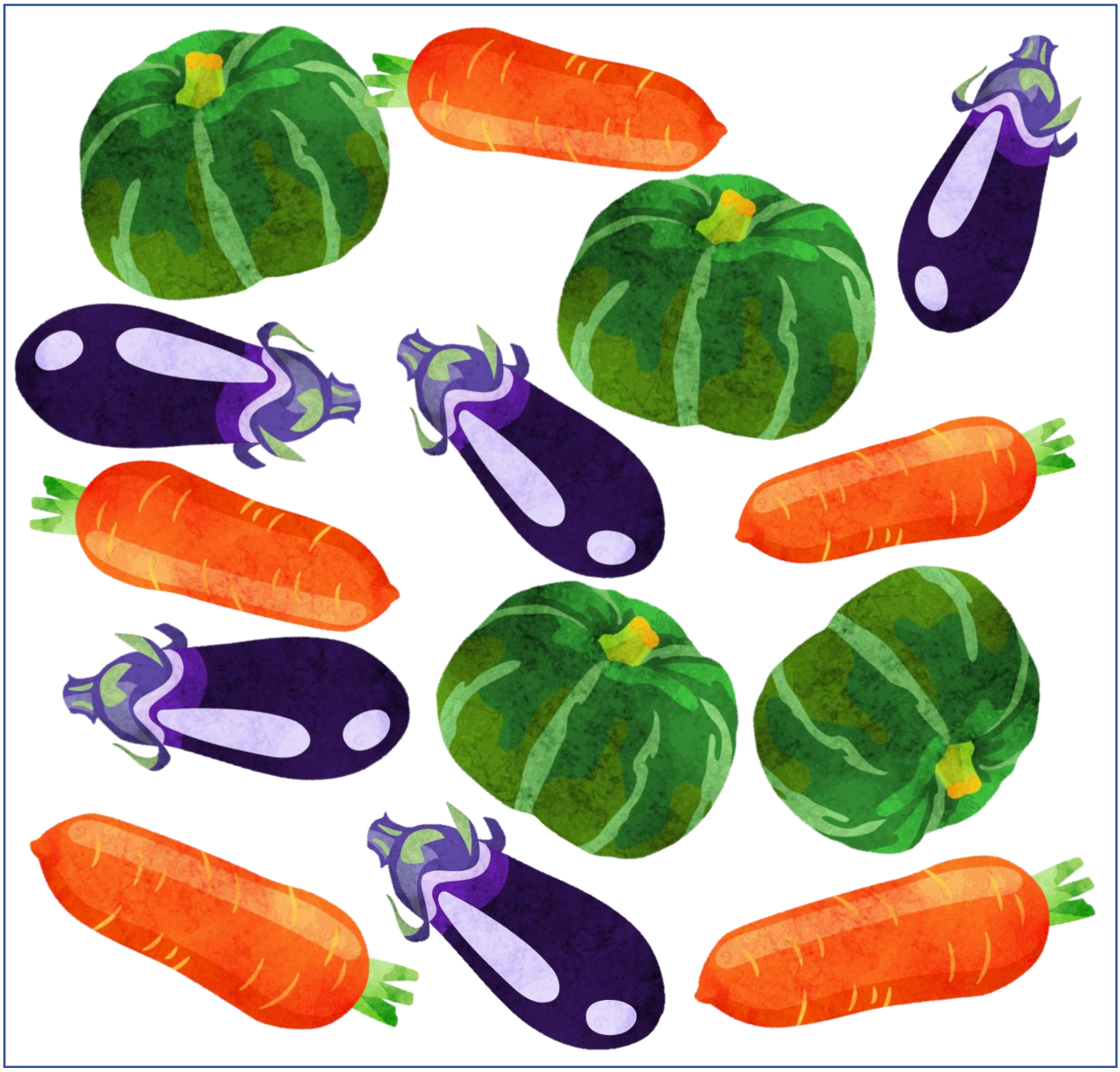

かぼちゃ・なす・にんじんがたくさんあります。
それぞれいくつあるか数えましょう。

① 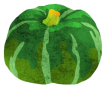 かぼちゃは、いくつですか？

答え ：　　個

② 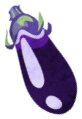 なすは、いくつですか？

答え ：　　本

③ 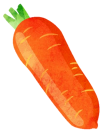 にんじんは、いくつですか？

答え ：　　本

月　日　曜日　天気：

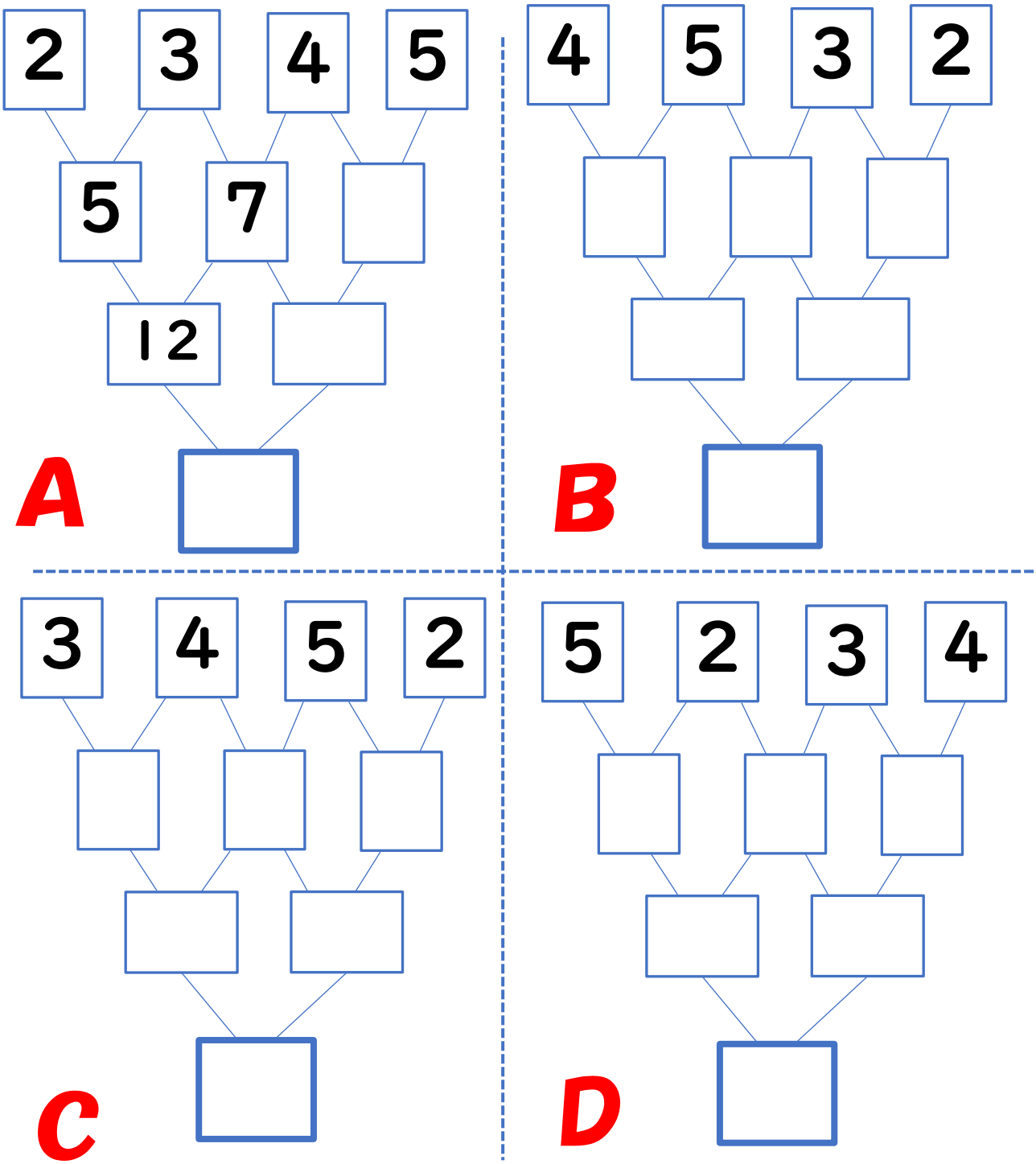

となり合った2つの数字を足し算し、答えを下のマスに書き込んでください。
順番に足し算を続け、最後のマスの数字がいちばん大きくなるのはA～Dのどれでしょう？

最後のマスの数字が一番大きいのは？

月　　日　　曜日　天気：

1～10のうち、足りない数字を答えましょう。

①

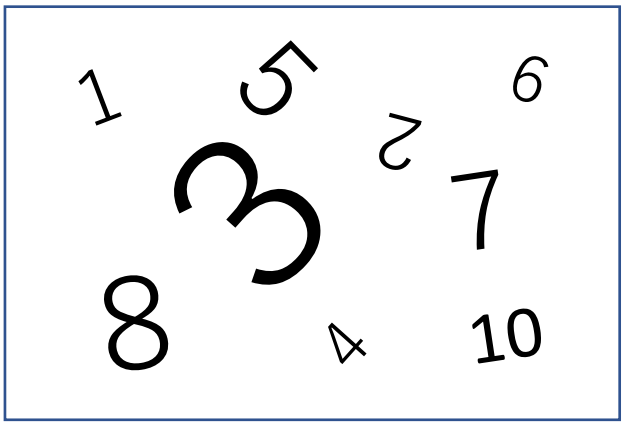

答え：

②

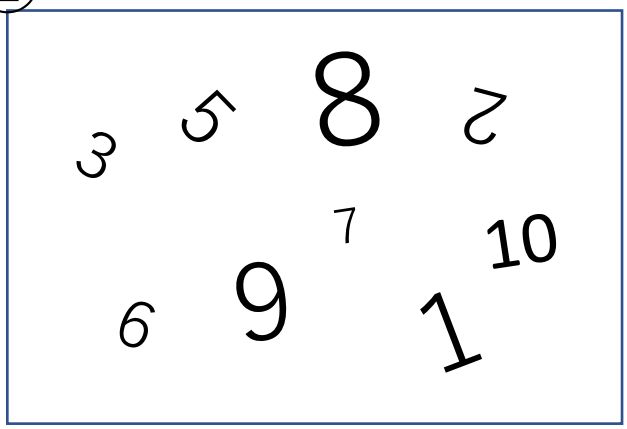

答え：

③

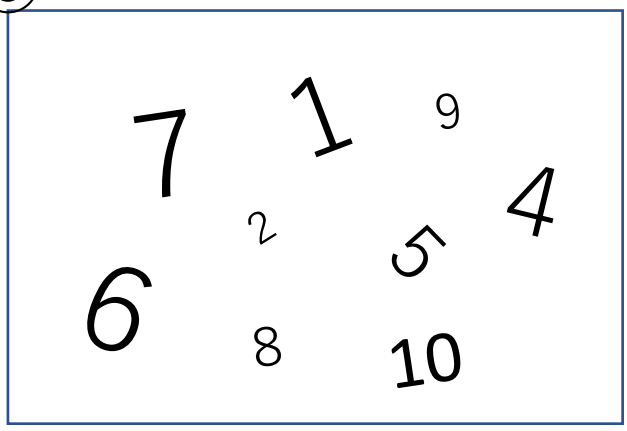

答え：

月　日　曜日　天気：

1～10のうち、足りない数字を答えましょう。

①

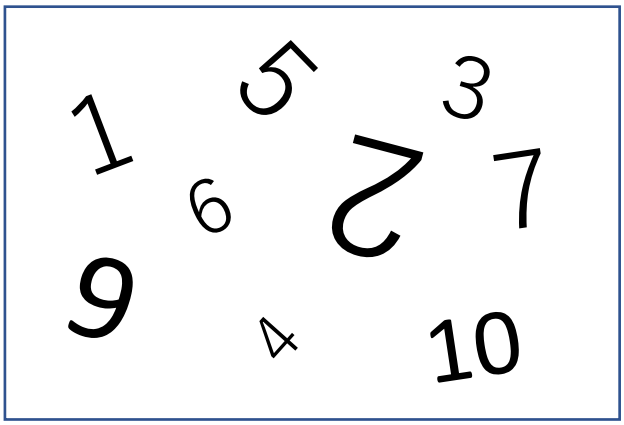

答え：

②

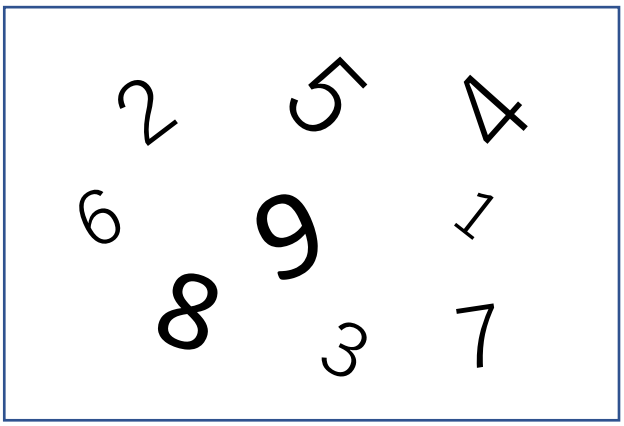

答え：

③

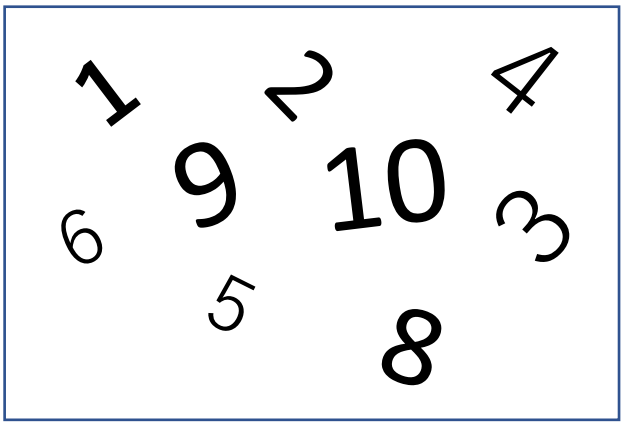

答え：

月　日　曜日　天気：

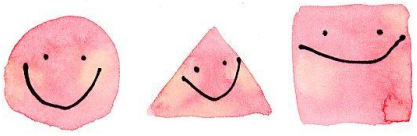

答えが10になる計算式を完成させるパズルです。答えが10になるように、
□の中に＋または－の記号を入れて計算式を完成させてください。
※同じ記号を何回使ってもかまいません。

例　4□8□2＝10　⇒　4＋8－2＝10

① 5□4□1＝10

② 6□3□7＝10

③ 9□2□1＝10

④ 9□8□7＝10

⑤ 1□7□2＝10

⑥ 9□6□5＝10

⑦ 3□2□9＝10

⑧ 7□2□5＝10